Counting Money

Name:_____ Date:_____

Draw the line to the correct amount.

1) 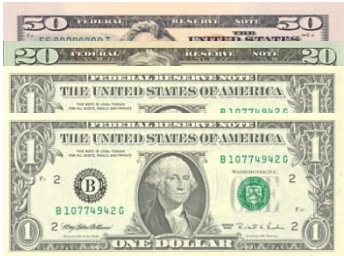

15 $
63 $
72 $
39 $

2) 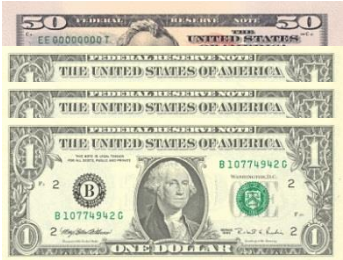

20 $
24 $
46 $
53 $

3) 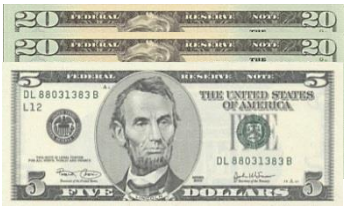

18 $
39 $
45 $
62 $

4) 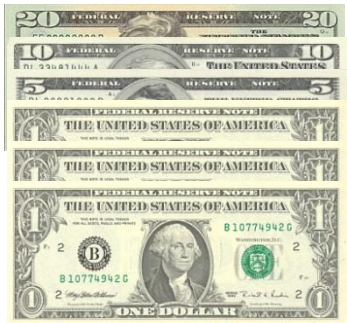

64 $
38 $
36 $
68 $

5) 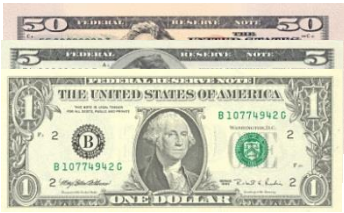

14 $
30 $
56 $
36 $

6) 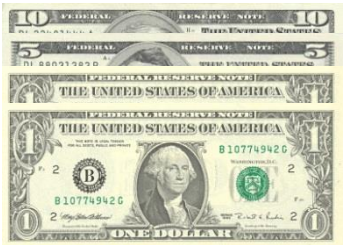

30 $
52 $
40 $
17 $

7) 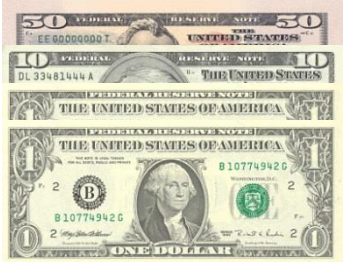

55 $
40 $
38 $
62 $

8) 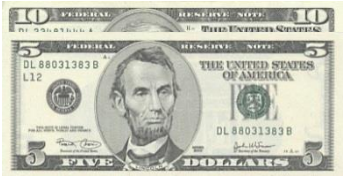

18 $
19 $
15 $
20 $

9) 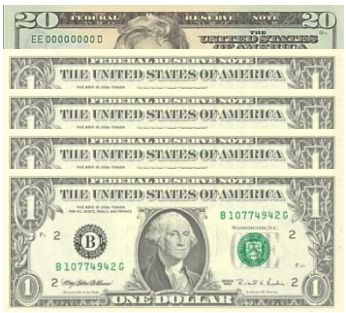

24 $
71 $
67 $
33 $

10) 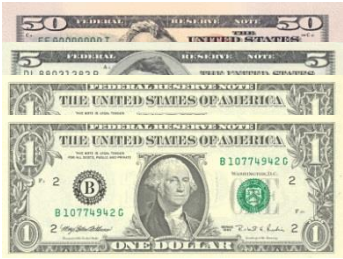

24 $
57 $
36 $
38 $

Counting Money

Name:_____ Date:_____

Draw the line to the correct amount.

1) 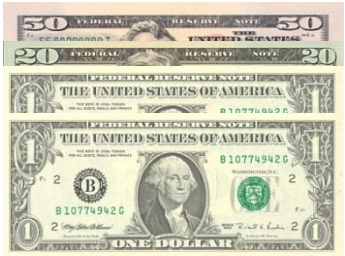

15 $
63 $
72 $
39 $

2) 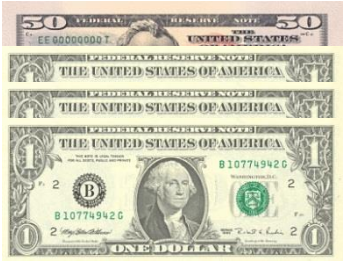

20 $
24 $
46 $
53 $

3) 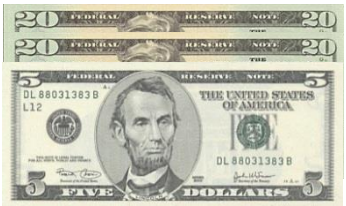

18 $
39 $
45 $
62 $

4) 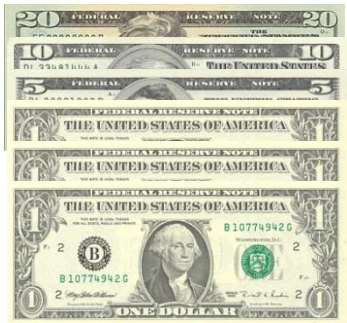

64 $
38 $
36 $
68 $

5) 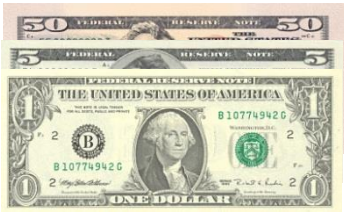

14 $
30 $
56 $
36 $

6) 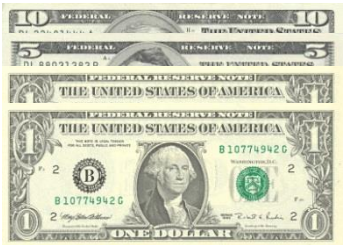

30 $
52 $
40 $
17 $

7) 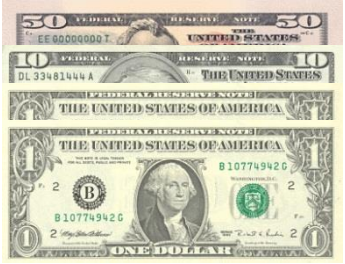

55 $
40 $
38 $
62 $

8) 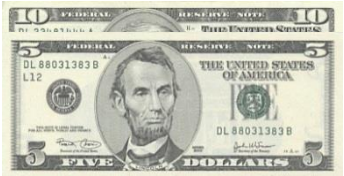

18 $
19 $
15 $
20 $

9) 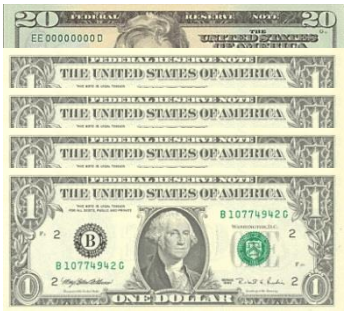

24 $
71 $
67 $
33 $

10) 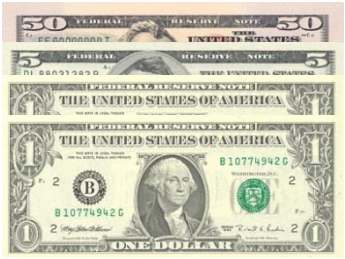

24 $
57 $
36 $
38 $