Counting Money

Name:_____ Date:_____

Draw the line to the correct amount.

1) 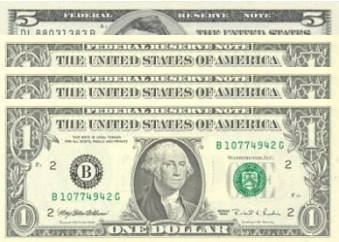

5 $
3 $
2 $
8 $

2) 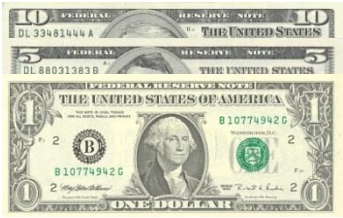

22 $
14 $
16 $
20 $

3) 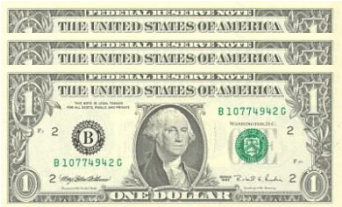

8 $
9 $
3 $
2 $

4) 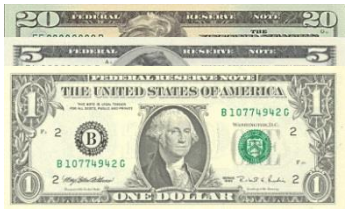

42 $
30 $
10 $
26 $

5) 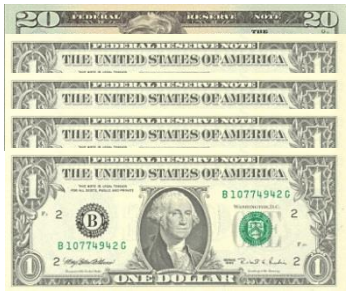

24 $
10 $
15 $
14 $

6) 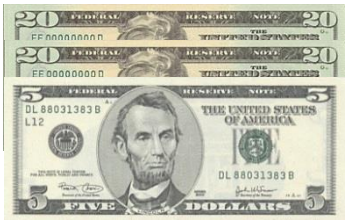

10 $
20 $
45 $
16 $

7) 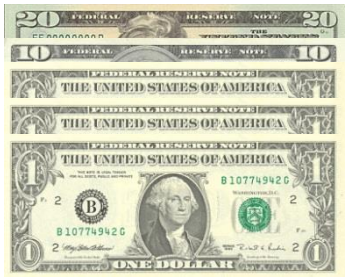

30 $
20 $
18 $
33 $

8) 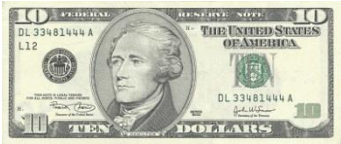

18 $
19 $
10 $
20 $

9) 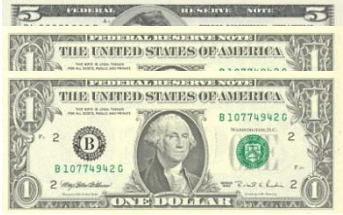

10 $
8 $
7 $
3 $

10) 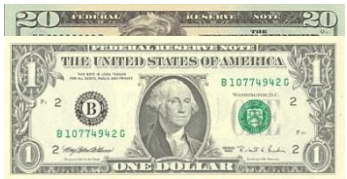

26 $
21 $
17 $
30 $

Counting Money

Name:_____ Date:_____

Draw the line to the correct amount.

1) 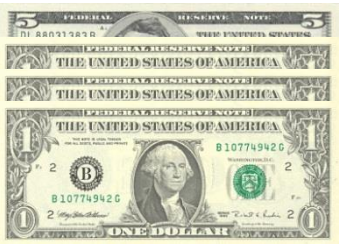

5 $
3 $
2 $
8 $

2) 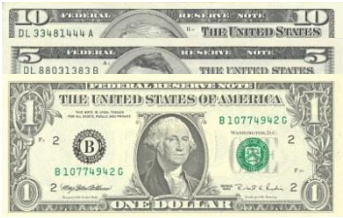

22 $
14 $
16 $
20 $

3) 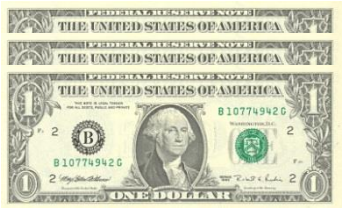

8 $
9 $
3 $
2 $

4) 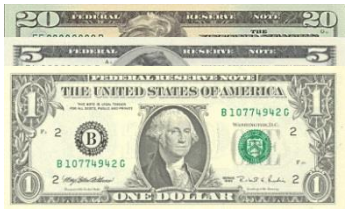

42 $
30 $
10 $
26 $

5) 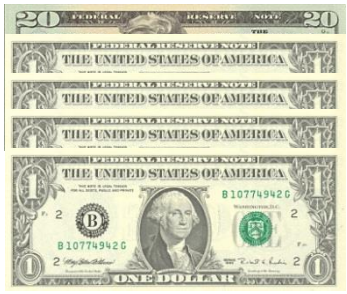

24 $
10 $
15 $
14 $

6) 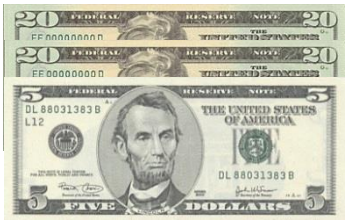

10 $
20 $
45 $
16 $

7) 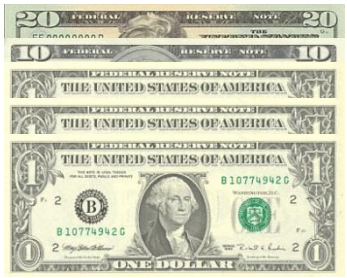

30 $
20 $
18 $
33 $

8) 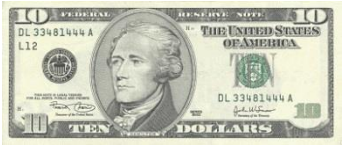

18 $
19 $
10 $
20 $

9) 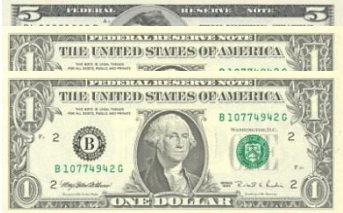

10 $
8 $
7 $
3 $

10) 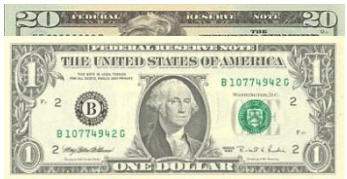

26 $
21 $
17 $
30 $